ریاضی پنجم مرشد متبحران

خواندن و نوشتن اعداد و ارقام :

از کنار هم قرار گرفتن ارقام (۰ ، ۱ ، ۲ ، ۳ ، ۴ ، ۵ ، ۶ ، ۷ ، ۸ ، ۹) اعداد تشکیل می‌شوند.

۱۲۳ ۱۳۴۲ ۱۶۵۷۶

۱ و ۲

سوال : عدد ۱۴۷۹۸۳۵۹ چند عدد و رقم است ؟

(۱) ۸ رقم و ۸ عدد (۲) ۷ رقم و ۸ عدد (۳) ۸ رقم و ۱ عدد (۴) ۷ رقم و ۱ عدد

برای خواندن عدد از جدول ارزش مکانی استفاده می‌کنیم. در جدول طبقه‌بندی و در هر طبقه بندی سه مرتبه وجود دارد:

میلیاردها			میلیون‌ها			هزارها			یکان‌ها		
صدگان	دهگان	یکان	صدگان	دهگان	یکان	صدگان	دهگان	یکان	صدگان	دهگان	یکان

شهریت A ← هزار ساعت

وقتی بخواهیم عددی را در جدول قرار دهیم، ابتدا عدد مورد نظر را سه رقم، سه رقم از سمت راست جدا کرده و آن را از راست به چپ در جدول پر می‌کنیم؛ ولی وقتی بخواهیم عدد مورد نظر را بخوانیم از چپ به راست می‌خوانیم و پایان هر دسته یا طبقه ، نام آن طبقه را نیز می آوریم. به جز دسته یکی‌ها که نیازی به آوردن نام دسته در آن وجود ندارد.

سوال:

عدد ۳۸۹۰۸۲۷ را در جدول ارزش مکانی قرار دهید و آن را به جروف بنویسید.

یکان	دهگان	صدگان	یکان	دهگان	صدگان	یکان	دهگان	صدگان	یکان	دهگان	صدگان
۷	۲	۸	۰	۹	۸	۳	۰	۰	۰	۰	۰

- بزرگترین رقم در چه جایگاه عددی قرار می‌گیرد؟ ۹ در دهگان هزار
- بزرگترین مرتبه عددی؛ با چه رقمی پر شده است؟ ۳ در یکان میلیون
- اگر در سمت چپ رقم سه ، رقم صفر قرار دهیم، عدد حاصل چه تغییری با عدد اولیه می‌کند؟

سوال:

عدد ۳۸۹۰۸۲۷ را در جدول ارزش مکانی قرار دهید و آن را به حروف بنویسید.

یکان	دهگان	صدگان	یکان	دهگان	صدگان	یکان	دهگان	صدگان	یکان	دهگان	صدگان
۷	۲	۸	۰	۹	۸	۳					

- اگر جای رقم ۳ و ۹ را عوض کنیم، عدد بزرگتر می‌شود یا کوچکتر و چقدر؟
- در عدد داده شده، رقم صدگان هزار چهاربرابر رقم دهگان است؟ بله

۱۷
۸ + ۱۳
۹۸۴۰۸۲۷
- ۳۸۹۰۸۲۷
۵,۹۴۹,۰۰۰

سوال:

چندتا چک پول ۵~~۰۰۰۰۰~~ ریالی برابر با یک میلیارد ریال می‌شود؟

۱,۰۰۰,۰۰۰,۰۰۰

۱۰۰۰۰
۱۰۰۰۰
۲۰۰۰

سوال:

به رقم دهگان هزار عددی سه واحد اضافه کردیم. عدد چقدر تغییر می‌کند؟

۳۰۰۰۰ اضافه

۴۰۹۸۷

۷۰۹۸۷

$$\begin{array}{r} ۷۰۹۸۷ \\ -\ ۴۰۹۸۷ \\ \hline ۳۰۰۰۰ \end{array}$$

سوال:

ارزش مکانی ۸ در کدام یک از اعداد زیر بیشتر است؟

(۱) ۸۰۰۹۴۵۱

(۲) ۱۴۰۸۰۰۹۴۵۷

(۳) ۳۸۲۵۳۰۴۵۹۱۰

(۴) ۶۲۱۸۰۰۰۰۰۰۰۲

@houshland

سوال:

اختلاف طبقه‌های یکان و میلیون در عدد ۱۹۸۷۶۵۴۳۲ را بیابید.

سوال:

عددی ۶ رقمی را برعکس (از راست به چپ) نوشتیم. رقم دهگان هزار آن به کدام رقم تبدیل می شود؟

یکان	دهگان	صدگان	یکان	دهگان	صدگان	یکان	دهگان	صدگان	یکان	دهگان	صدگان

سوال:

عددی ۷ رقمی داریم که یکان آن صفر است. اگر صفر را حذف کنیم، عدد چند برابر کوچک می‌شود؟

@houshland

سوال:

از ۱ تا ۱۸ را پشت سر هم از چپ به راست نوشته‌ایم. رقم یکان میلیون این عدد چیست؟

یکی‌ها هزار میلیون

۱۲۳۴۵۶۷۸۹۱۰۱۱۱۲۱۳۱۴۱۵۱۶۱۷۱۸

سوال:

اعداد زیر را در جدول پیدا کنید و دور آن خط بکشید.

۶	۹	۵	۶	۱	۴	۹	۱	۳
۹	۱	۰	۰	۵	۰	۸	۲	۴
۸	۵	۴	۰	۱	۶	۵	۶	۷
۱	۲	۹	۰	۹	۸	۵	۳	۶
۶	۵	۲	۱	۳	۰	۰	۸	۴
۷	۳	۵	۱	۹	۸	۴	۷	۰
۴	۰	۶	۵	۵	۶	۰	۴	۵
۲	۱	۶	۴	۸	۲	۵	۵	۱
۳	۵	۴	۶	۰	۷	۸	۹	۲

- پنج میلیون و چهارصد و یک هزار و ششصد و پنجاه و شش
- صد و پنجاه و یک میلیون و نهصد و سی و نه هزار و پانصد و هشتاد
- بیست و شش میلیون و سیصد و هشتاد و هفت هزار و چهارصد و پنجاه و نه

۲÷ ← نصف/نیم

۳÷ ← ثلث

۴÷ ← ربع

۵÷ ← خمس

سوال:

من چه عددی هستم؟

رقم دهگان من ثلث ۲۴ ، رقم یکانم ربع ۱۶ ، رقم صدگان هزارم ۵ ، دهگان هزارم دو برابر ۳ ، یکان میلیونم نصف ۱۴ و بقیه‌ی رقم‌هایم صفر است.

یکان	دهگان	صدگان	یکان	دهگان	صدگان	یکان	دهگان	صدگان	یکان	دهگان	صدگان
۴	۸	۵	۰	۶	۵	۷					

سوال:

بزرگترین عدد ممکن که از کنار هم قرار دادن توپ‌های زیر می‌توان ساخت چه عددی است؟

کارت‌های

۵۲	۳	۹	۴۵۵	۶	۴۶

۹,۶۵۲,۴۶۴,۵۵۳

سوال:

عددی که ۵۰۹۹۴ تا کمتر از عدد چهل و هفت میلیون و نهصد و پنج هزار و هفتصد و بیست و یک است را به حروف بنویسید.

@houshland

نمایش اعداد روی محور:

برای نمایش اعداد روی محور با توجه به اینکه عدد مورد نظر دارای چند طبقه است، باید محور بکشیم

@houshland

سوال:

آرسام برای نمایش عدد ۱۲۵۳۶۰ کدام نمودار را انتخاب کنید، بهتر است؟

(۱)

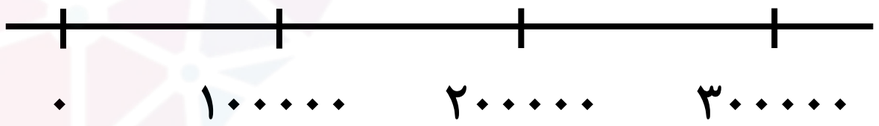

(۲)

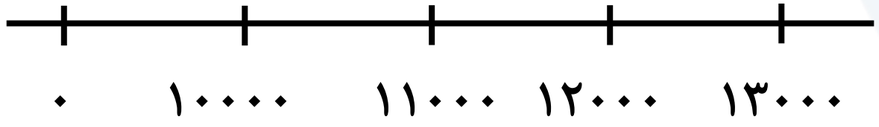

(۳)

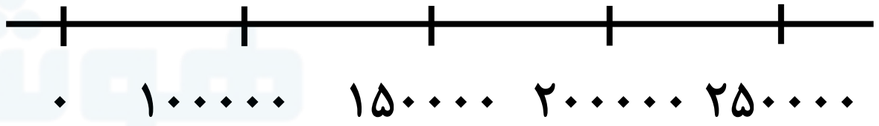

(۴)

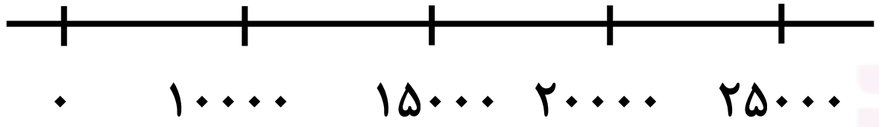

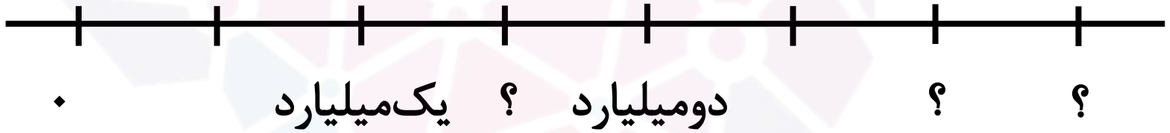

سوال:

با توجه به محور زیر علامت های سوال چه عددهایی را نشان می‌دهند؟

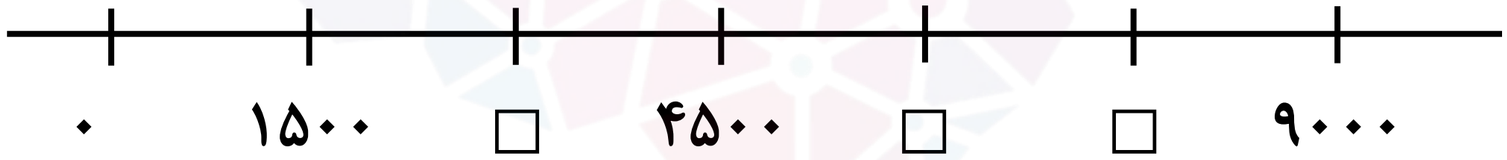

سوال :

جاهای خالی را باید با چه اعدادی پر کرد؟

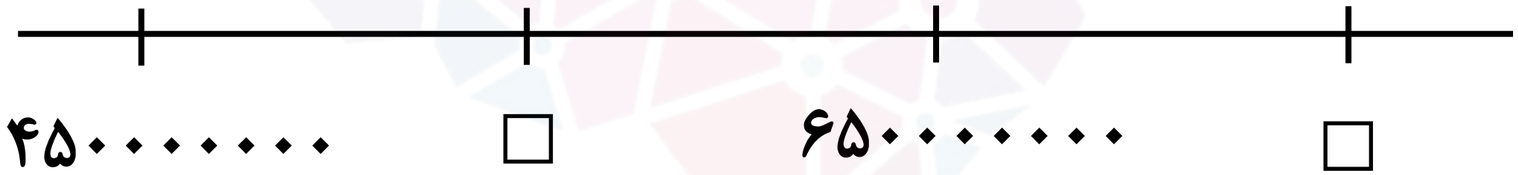

سوال :

جاهای خالی را باید با چه اعدادی پر کرد؟

گسترده نویسی:

برای گسترده نوشتن یک عدد باید عدد مربوط به هر مرتبه را با جایگاه مربوط به آن عدد نوشت.

به‌عنوان مثال اگر بخواهیم عدد ۱۳۹۶ را به صورت گسترده بنویسیم، می‌شود:

۱ تا ۱۰۰۰ تایی + ۳ تا صدتایی + ۹ تا ده تایی + ۶ تا یکی

سوال:

عدد ۲ تا ۱۰۰ هزارتایی + ۳ تا ۱۰ هزارتایی + ۲ تا ۱۰۰۰ تایی + ۵ تا یکی را بنویسی.

@houshland

سوال:

عدد ۳ تا ۱۰۰ هزارتایی + ۱۷ تا ۱۰ هزارتایی + ۸ تا هزارتایی + ۵ تا صدتایی + ۴ تا ده تایی و ۲ تا یکی را بنویسید.

@houshland

سوال:

در جای خالی عدد مناسب قرار دهید.

$$۲۶۵ \times ۴۲۱ = ۲۶۵ \times \square + ۲۶۵ \times ۲۰ + ۲۶۵ \times \square$$

@houshland

سوال:

مریم در کیف خود ۴ اسکناس ۲۰۰۰۰ ریالی و ۵ اسکناس ۱۰۰۰۰ ریالی و ۱۳ اسکناس ۵۰۰۰ ریالی و ۸ اسکناس ۲۰۰۰ ریالی دارد و مینا ۸۱۰۰۰ ریال بیشتر از مریم دارد.

مجموع پول مریم و مینا چند ریال است؟

سوال:

با هفت بسته‌ی صدهزارتایی، بیست و سه بسته‌ی صدتایی ، یازده بسته‌ی هزارتایی و شش تا یکی کدام عدد را می‌توان نوشت؟

(۱) ۷۱۳۳۰۶ (۲) ۷۰۲۳۰۶ (۳) ۷۰۲۳۱۶ (۴) ۷۱۲۳۱۶

مقایسه اعداد:

* برای این‌کار ابتدا تعداد ارقام را می‌شماریم. هر عددی که تعداد رقم‌هایش بیشتر باشد، بزرگتر است.

مثال:

۹۹۹۹۹۹ ۷۱۲۴۵۸۱

در صورتی‌که تعداد رقم‌های دو عدد باهم برابر باشد، اولین رقم از سمت چپ دو عدد را باهم مقایسه کنیم:

۶۴۷۲۸۵۱ ۴۶۲۷۵۸۱

سوال:

عددهای داده شده به کدام یک نزدیک‌تراند؟

۱۲۳۵۰۰۰۰۰۰۰ ← ۱۲۳۵۶۰۴۵۰۲۶ ← ۱۲۳۶۰۰۰۰۰۰۰

۳۰۲۵۸۶۰۰۰۰۰ ← ۳۰۲۵۸۶۰۰۱۴۵ ← ۳۰۲۵۸۷۰۰۰۰۰

سوال:

اعداد زیر را باهم مقایسه کنید:

۷۰۰ هزار و ۹۵۱ ○ ۵ میلیون و ۲۵۴ هزار و ۵۵۳

۲ میلیون + ۵۵۱ هزار + ۲۹۴ یکی ○ یک میلیون + ۴۴۳ هزار + ۳۰ یکی

یک میلیون و سیصد و چهل و سه هزار و دویست و بیست و یک ○ ۳ میلیون + ۲۱ هزار + ۲۰ یکی

سوال:

کدام نامساوی درست است؟

الف) یکصد و پنج میلیون و صد > ۱۰۵۰۰۰۱۰۰

ب) چهل و هفت میلیارد و سه > ۴۷۰۰۰۰۰۰۰۰۳

ج) نه میلیارد و پانصد هزار > ۹۰۰۰۵۰۰۰۰۰۰

د) شصت و دو میلیارد و هشتاد < ۶۲۰۰۰۰۰۰۰۸۰

سوال:

کیلومترشمار ماشین نیما عدد ۷۳۳۳۳ کیلومتر را نشان می‌دهد. کمترین مسافتی که او باید برود تا دوباره چهاررقم از پنج رقم مانند هم شوند چیست؟

(۱) ۱۱۱۱ (۲) ۱۰۵۵۵ (۳) ۱۱۱ (۴) ۴۴۴

سوال:

اگر به اعداد مانند ۷۳۲۲۳۷ که از چپ و راست یکسان خوانده می‌شوند، اعداد متقارن گوییم، کدام یک از گزینه‌های زیر متقارن اند؟

۱) بیست و دو میلیون و بیست و دو هزار و بیست و دو

۲) دویست میلیون و دویست و دو

۳) دویست و دو میلیون و دویست و دو

۴) بیست میلیون و دویست و بیست و دو هزار و بیست