ریاضی

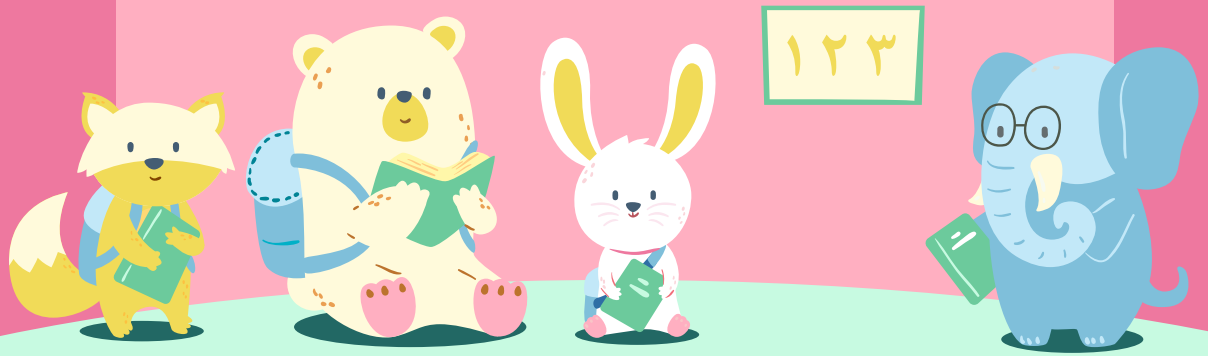

جلسه دوم

سوال:

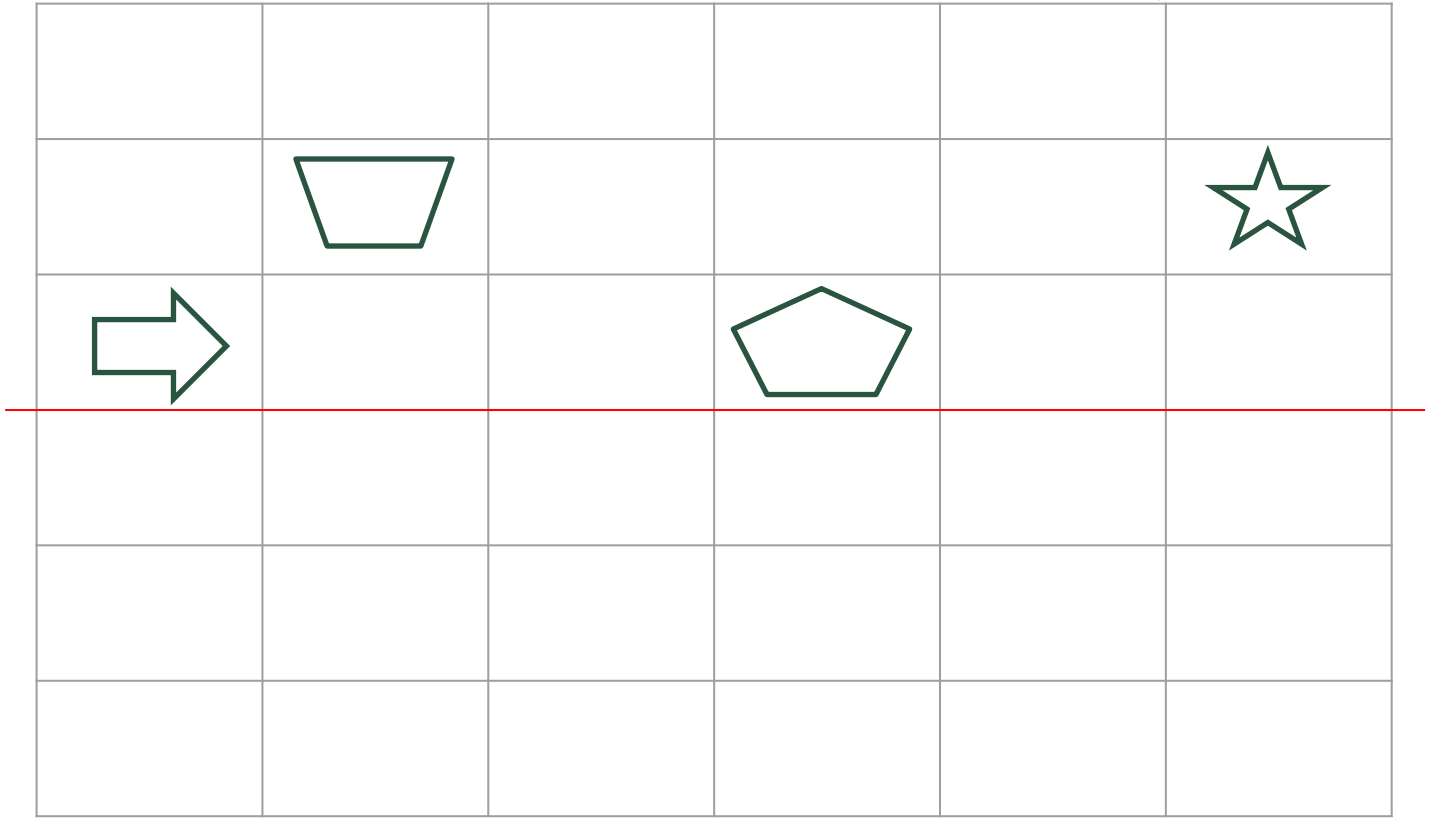

تقارن هر شکل را رسم کن.

سوال:

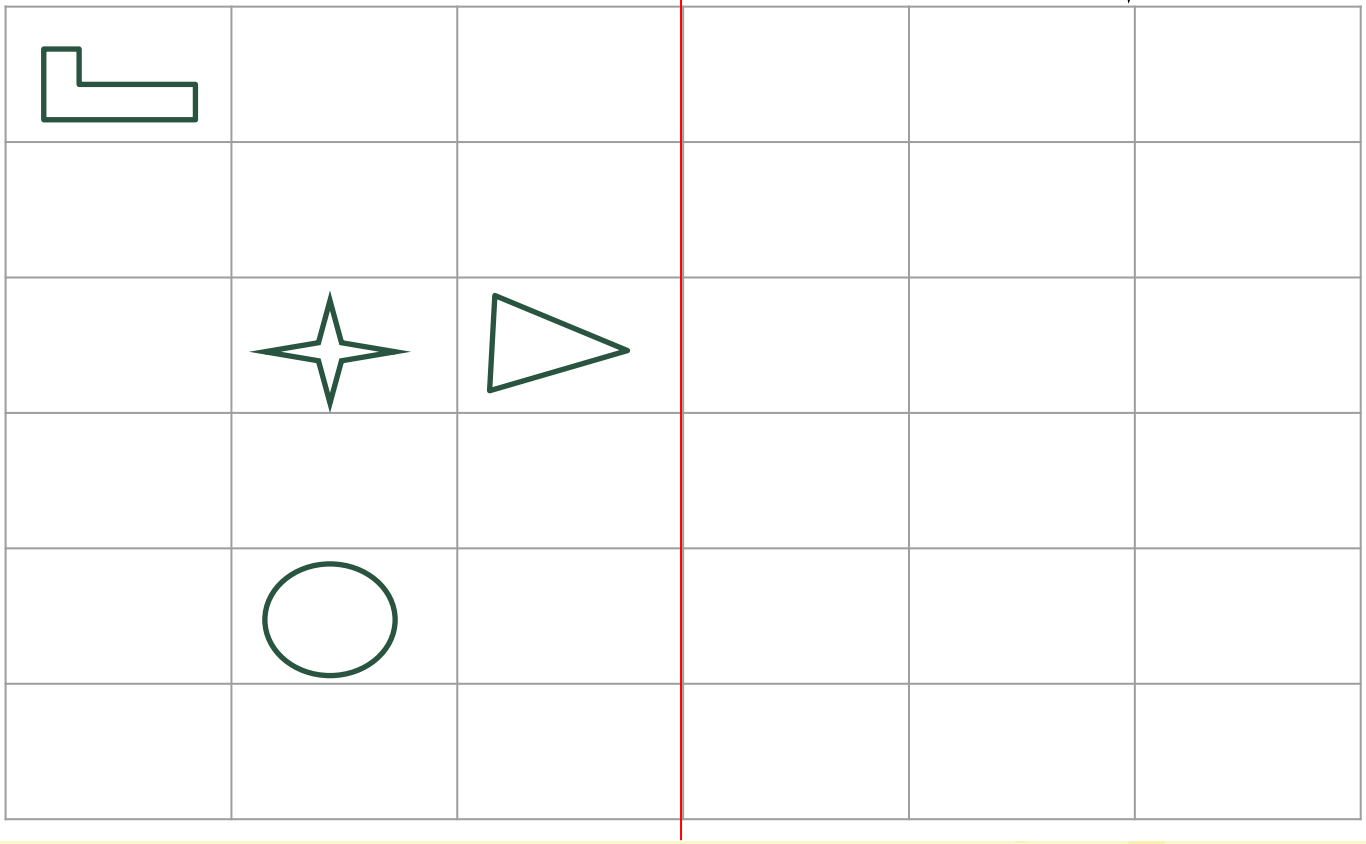

تقارن هر شکل را رسم کن.

سوال

کدام گزینه تقارن شکل در آب می باشد؟.

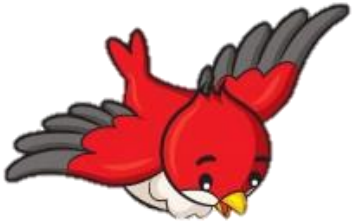

1

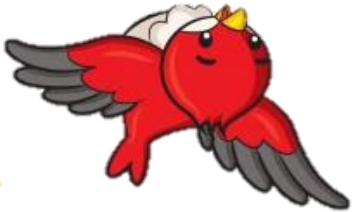

2

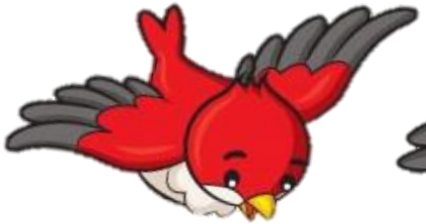

3

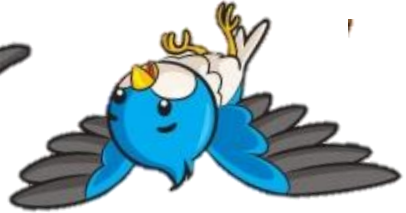

4

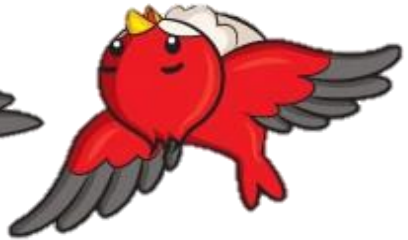

سوال

کدام گزینه تقارن شکل در آینه می باشد؟.

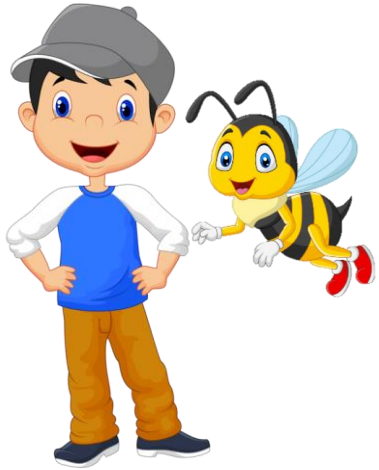

1

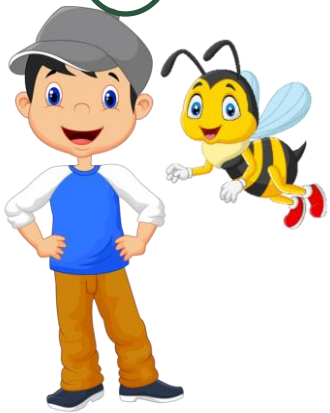

2

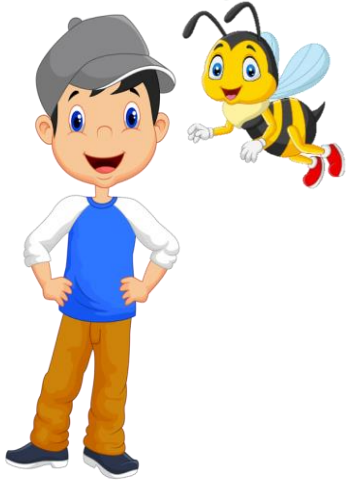

3

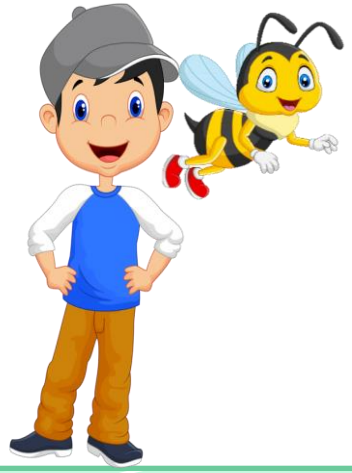

4

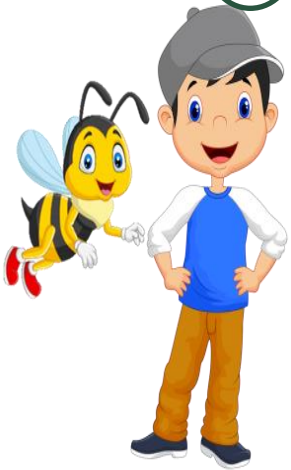

سوال

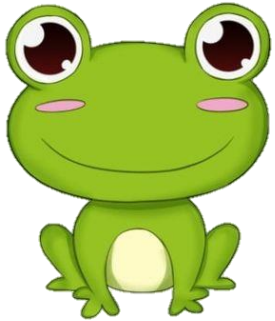

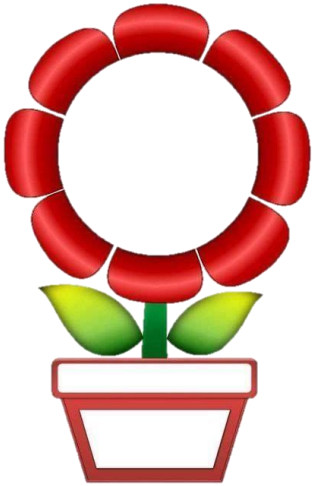

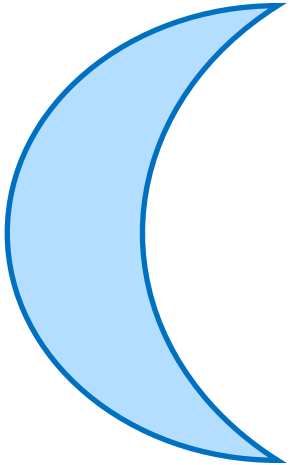

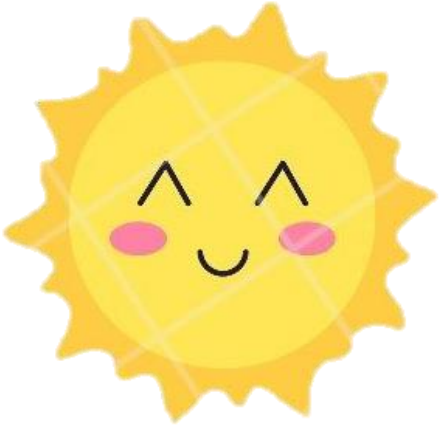

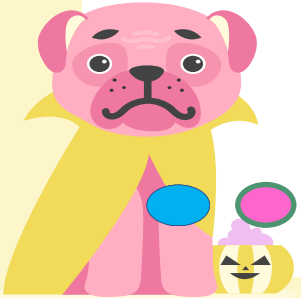

تقارن شکل های زیر را رسم کن.؟

سوال

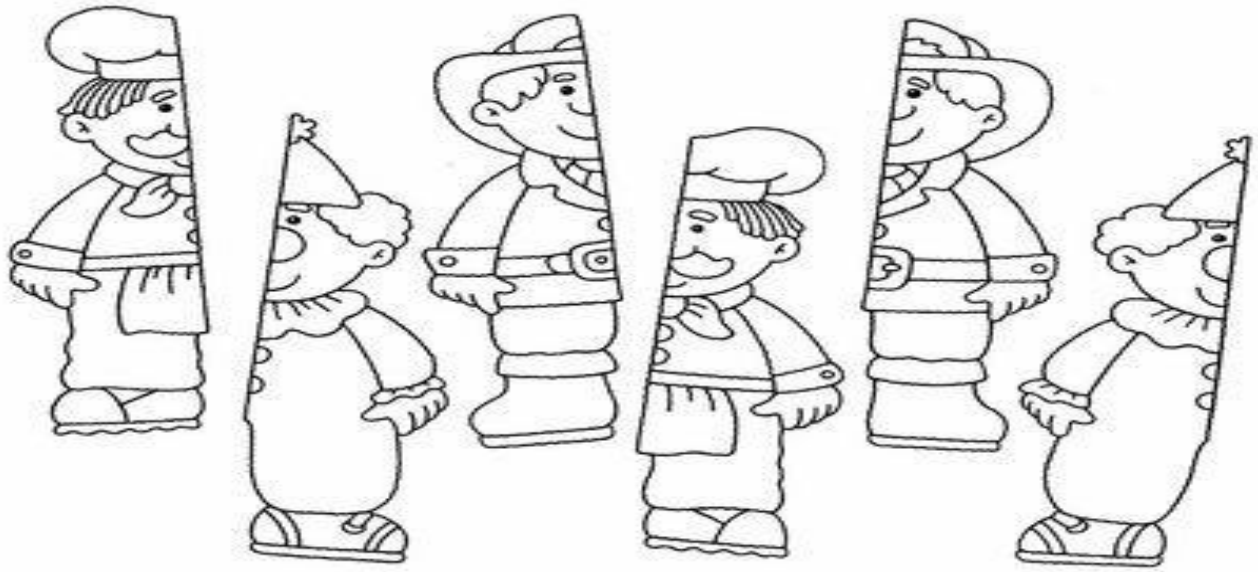

نیمه هر شکل را پیدا کن؟.

سوال:

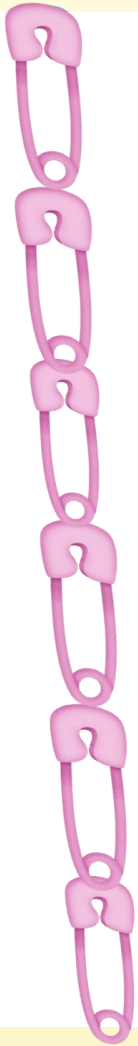

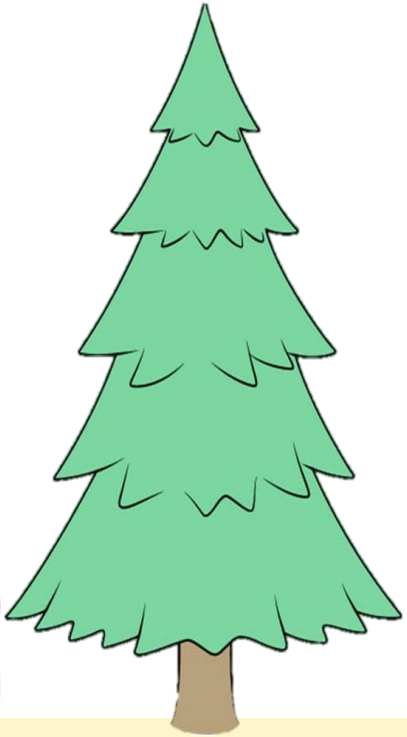

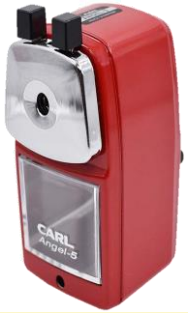

اندازه شکل های زیر با چندسنجاق برابر است؟

اندازه کاج بین تا سنجاق است.

اندازه ی تراش از سنجاق کوتاه تر است.

سوال:

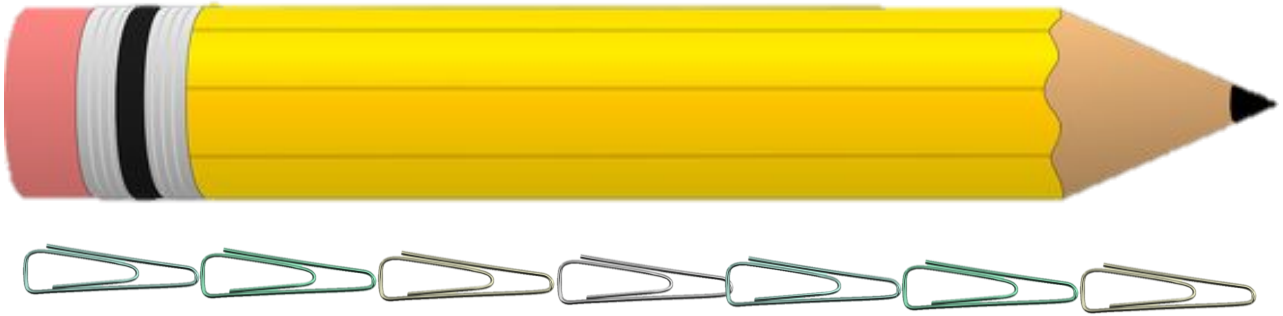

اندازه مداد از چند گیره بلند تر است.