ریاضی

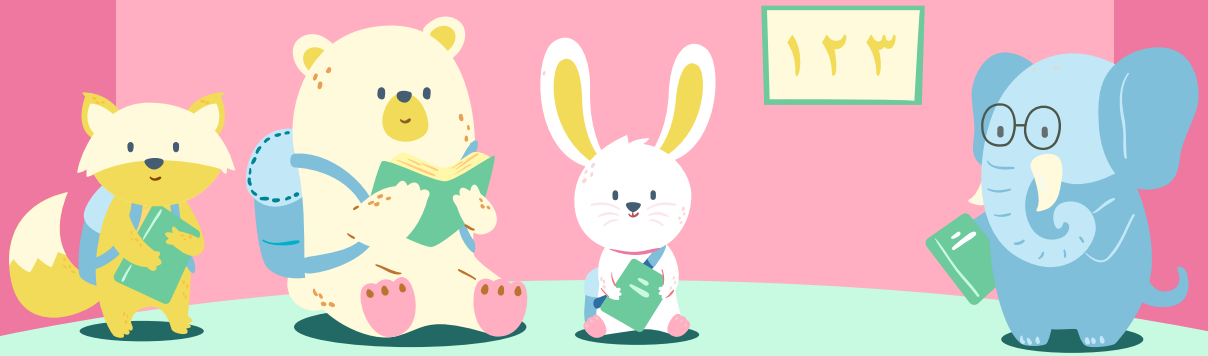

جلسه سوم

سوال :

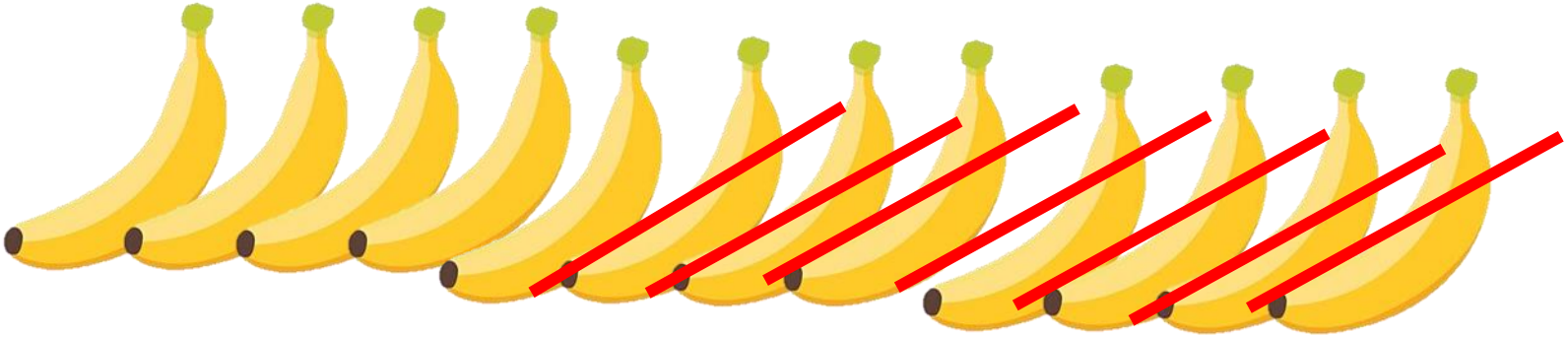

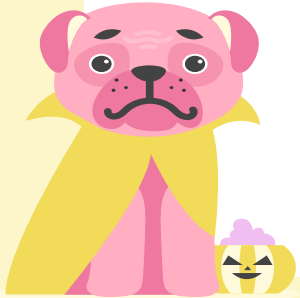

برای شکل های زیر یک عبارت تفریق بنویس..

سوال :

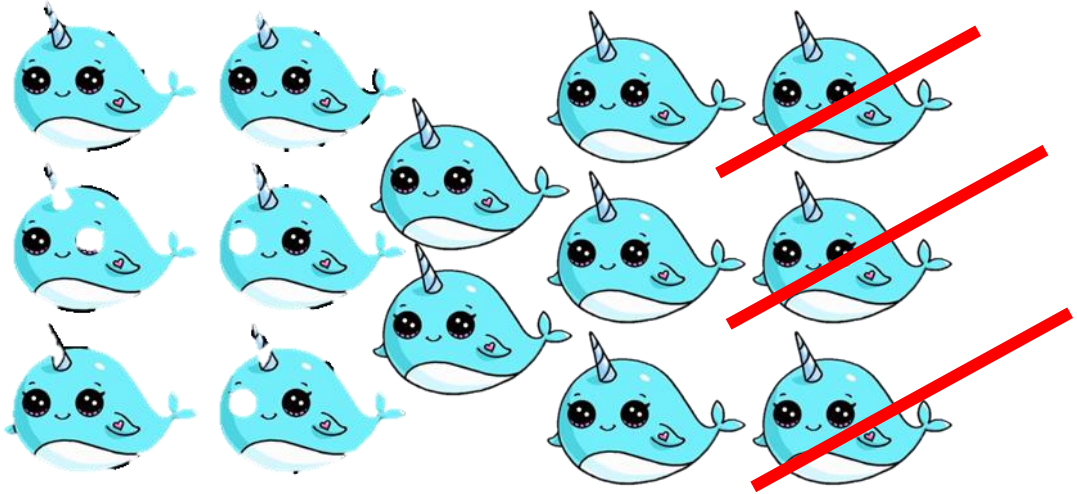

برای شکل های زیر یک عبارت تفریق بنویس..

سوال :

به تعداد هر دسته در چوب بکش. دو دسته روی هم چند شکل دارند؟

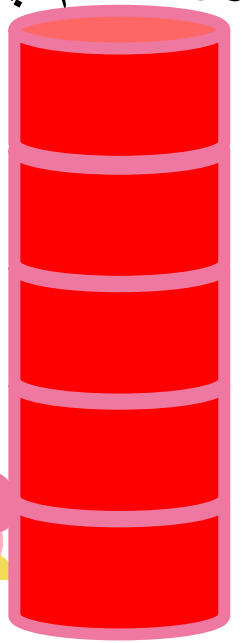

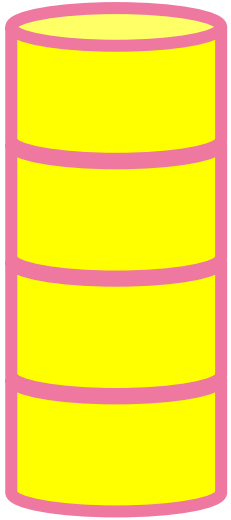

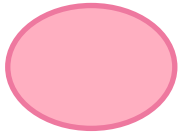

..... + ... =

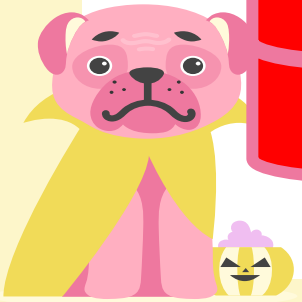

سوال :

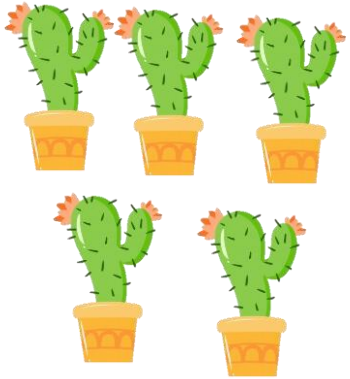

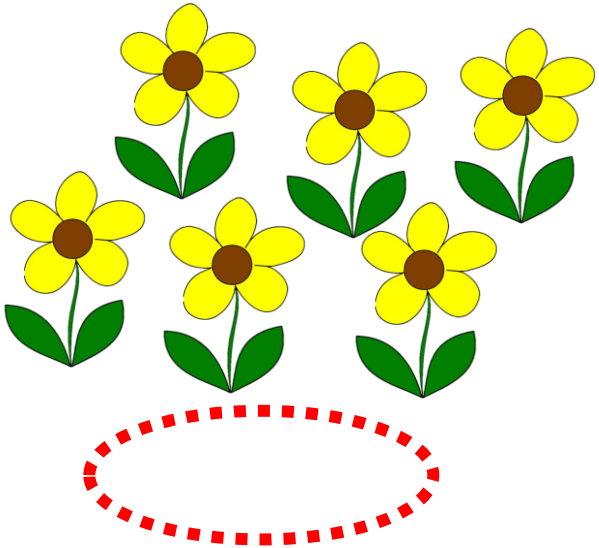

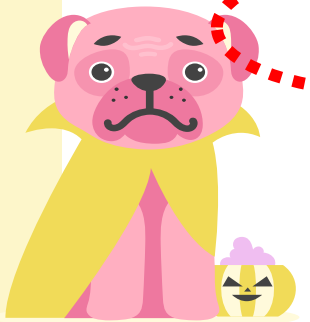

به تعداد هر دسته در ..... چوب بکش. دو دسته روی هم چند شکل دارند؟

..... + ... = ⬤

سوال

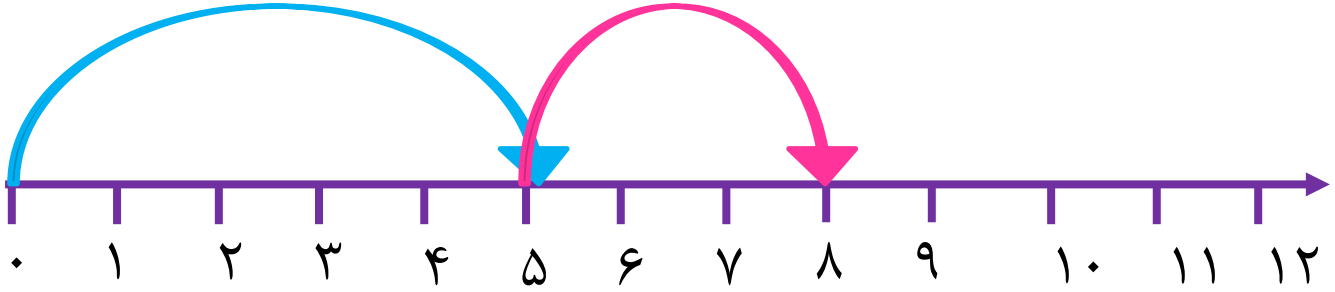

برای محور های زیر جمع بنویس.

..... + ... = ...

سوال

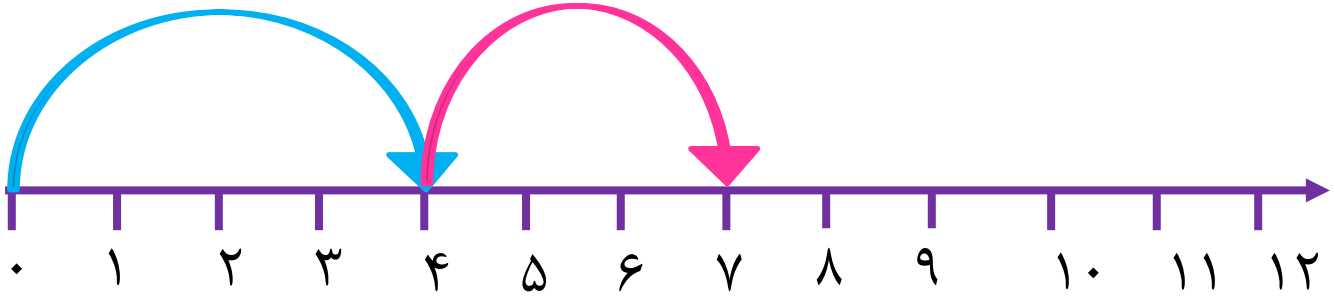

برای محور های زیر جمع بنویس.

..... + ... = ...

سوال

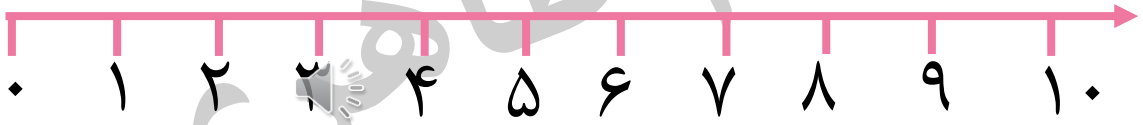

تفریق زیر را روی محور نشان دهید.

۸ − ۴ = ...

خانم طاهری

سوال

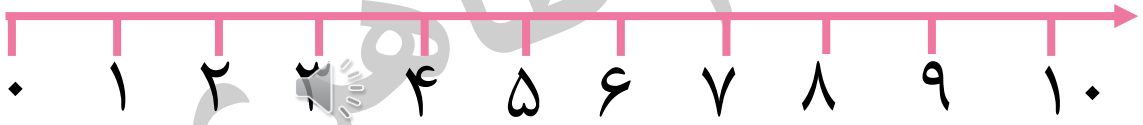

تفریق زیر را روی محور نشان دهید.

۹ − ۶ = ...

خانم طاهری

سوال

فلش ها روی چه عددی ایستاده اند؟ در داخل مربع ها بنویس.

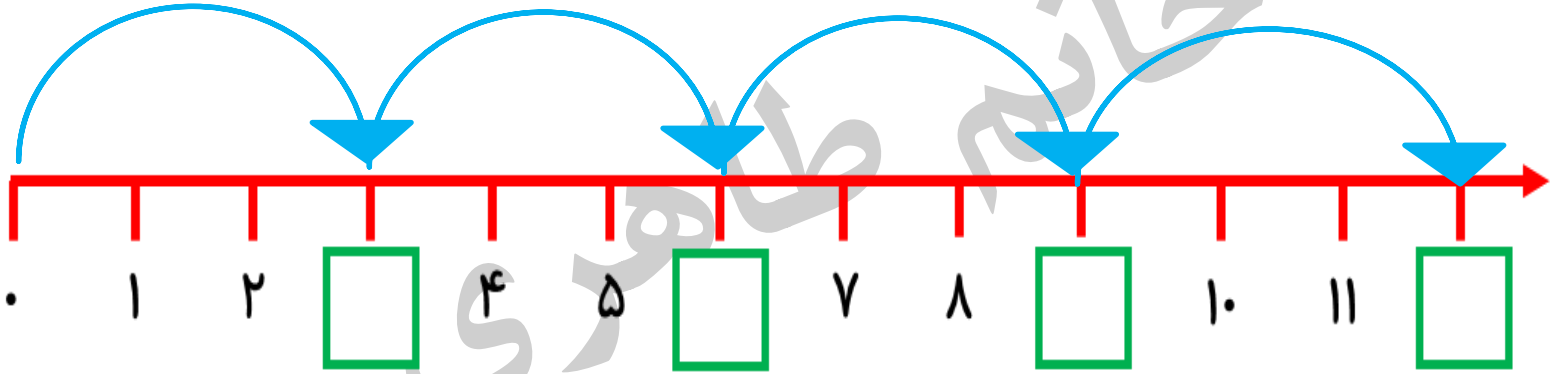

خانم طاهری

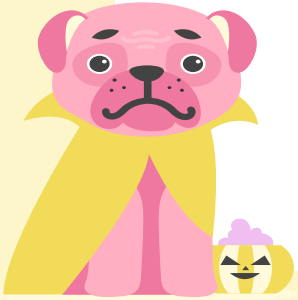

سوال:

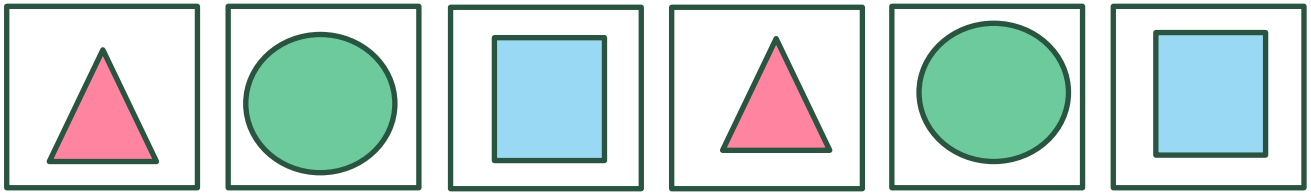

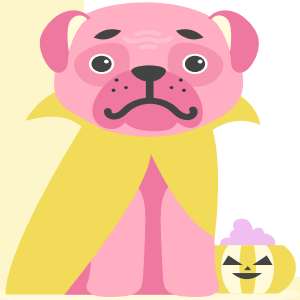

شکل بعدی کدام است؟

سوال

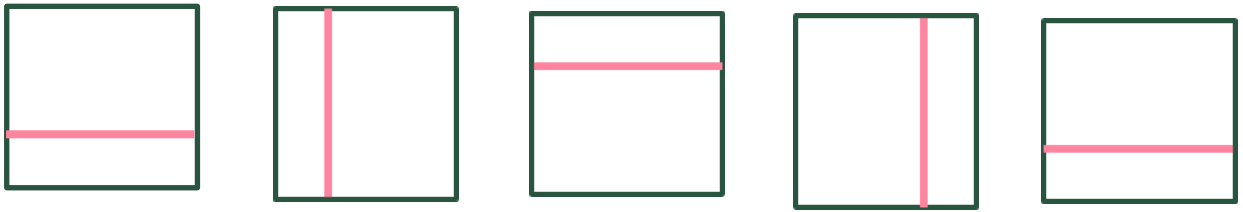

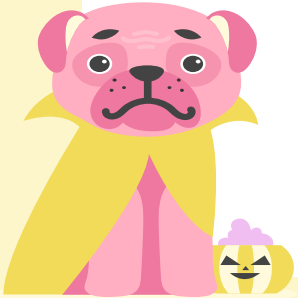

با توجه به الگوی مقابل ،سومین شکل بعد از شکل آخر کدام است؟

سوال

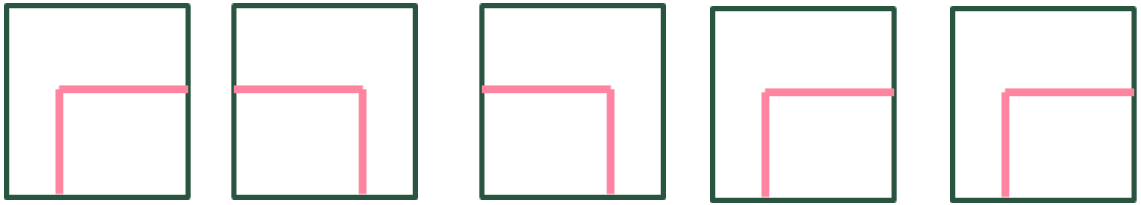

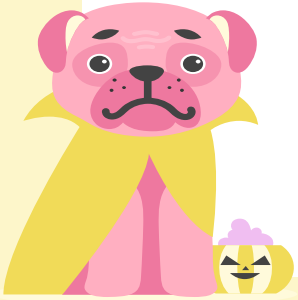

با توجه به الگوی مقابل ،سومین شکل بعد از شکل آخر کدام است؟